RUBIO

el Arte de aprender

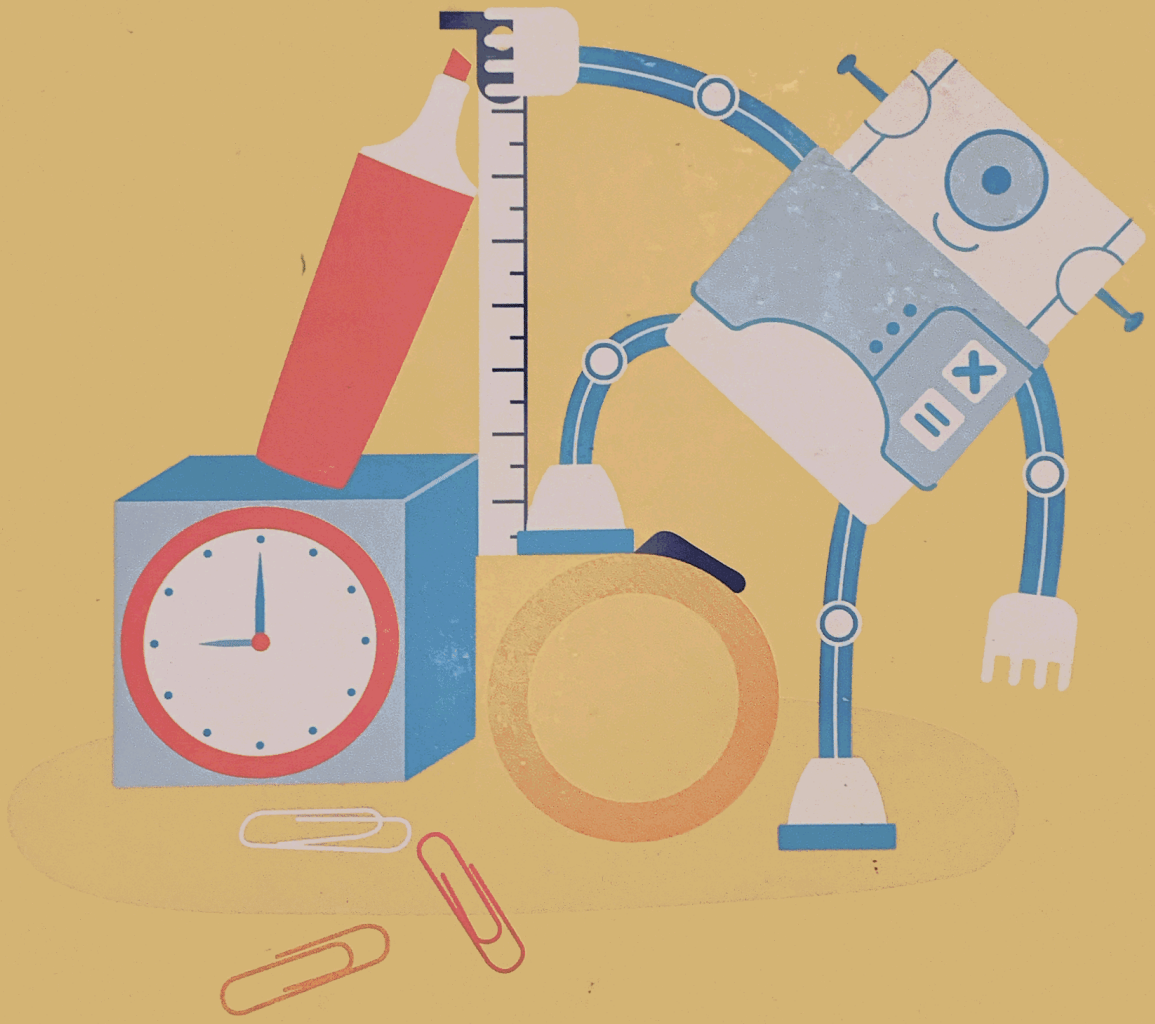

2

Competencia matemática

+7 años

Pertenece a KAVEH

1.

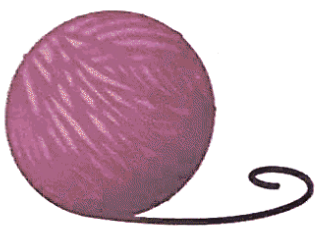

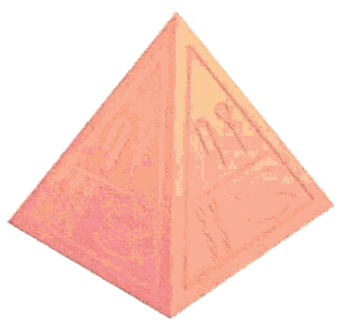

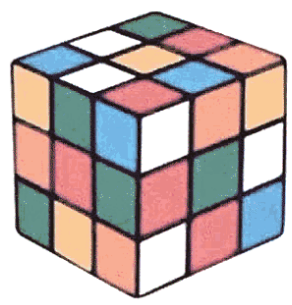

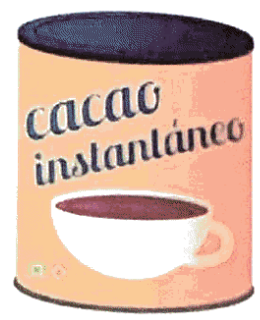

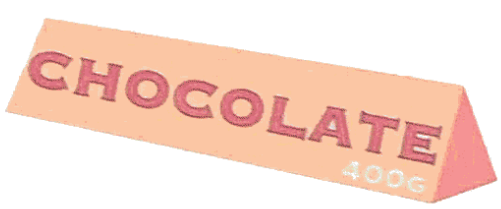

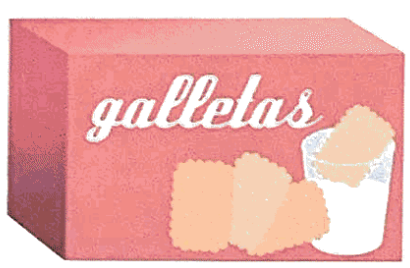

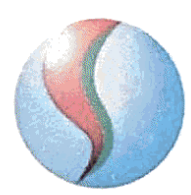

Rodea los prismas de rojo y las esferas de verde.

2.

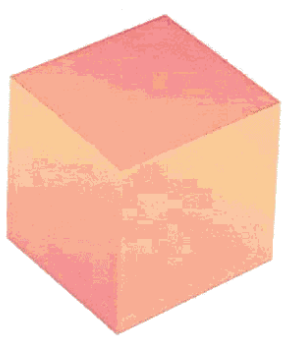

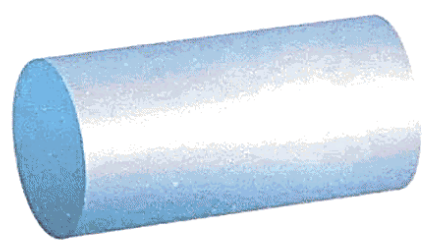

Busca a tu alrededor objetos que tengan estas formas. ¿Qué has encontrado? Escribe sus nombres.

_____ _____

_____ _____

_____ _____

3.

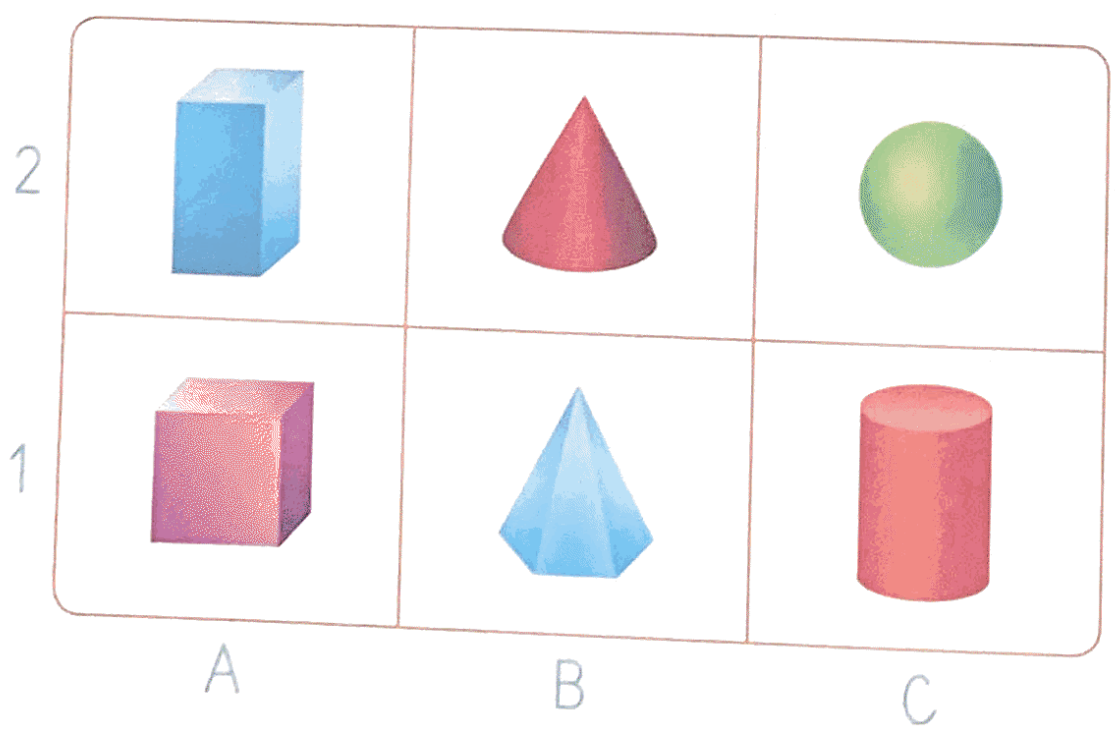

¿Qué figuras hay en las casillas A1, B2 y C1?

A1: _____

B2: _____

C1: _____

4.

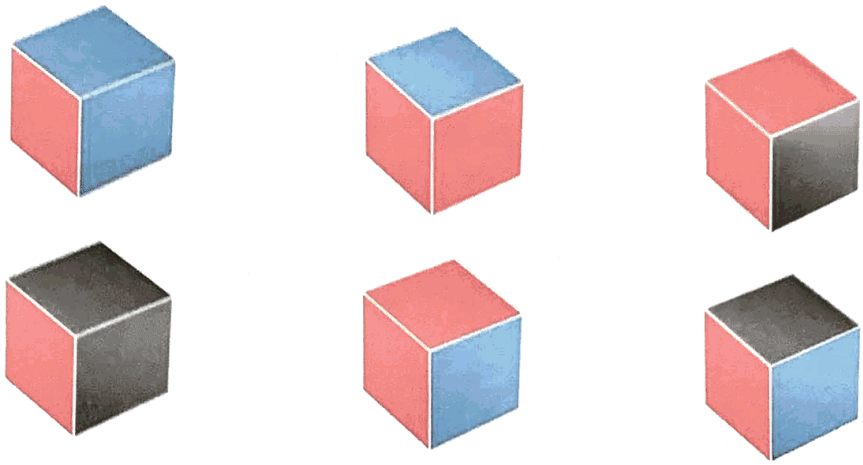

Construye el cubo del recortable (página 43). ¿Qué figuras son iguales al cubo que has construido? Rodéalas.

5.

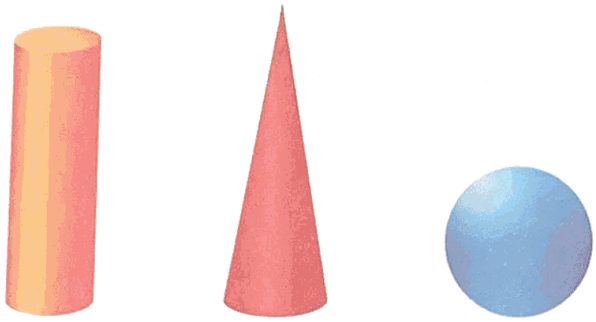

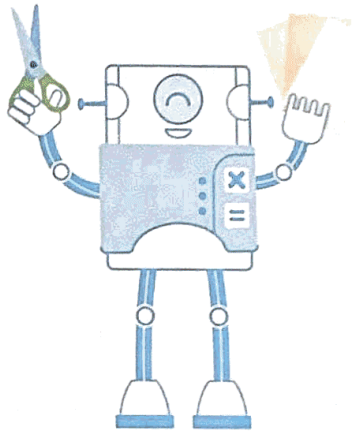

Intenta formar estos cuerpos redondos con una hoja de papel.

¿Cuál de ellos no has podido construir?

.....

.....

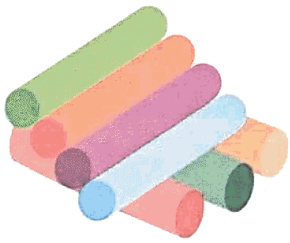

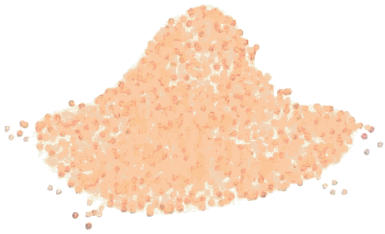

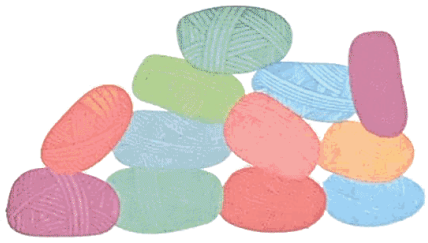

¿Con cuáles de estos materiales podrías construirlo? Señálalos.